MERJENJE - PROSTORNINA

4. razred

Marija Pisk

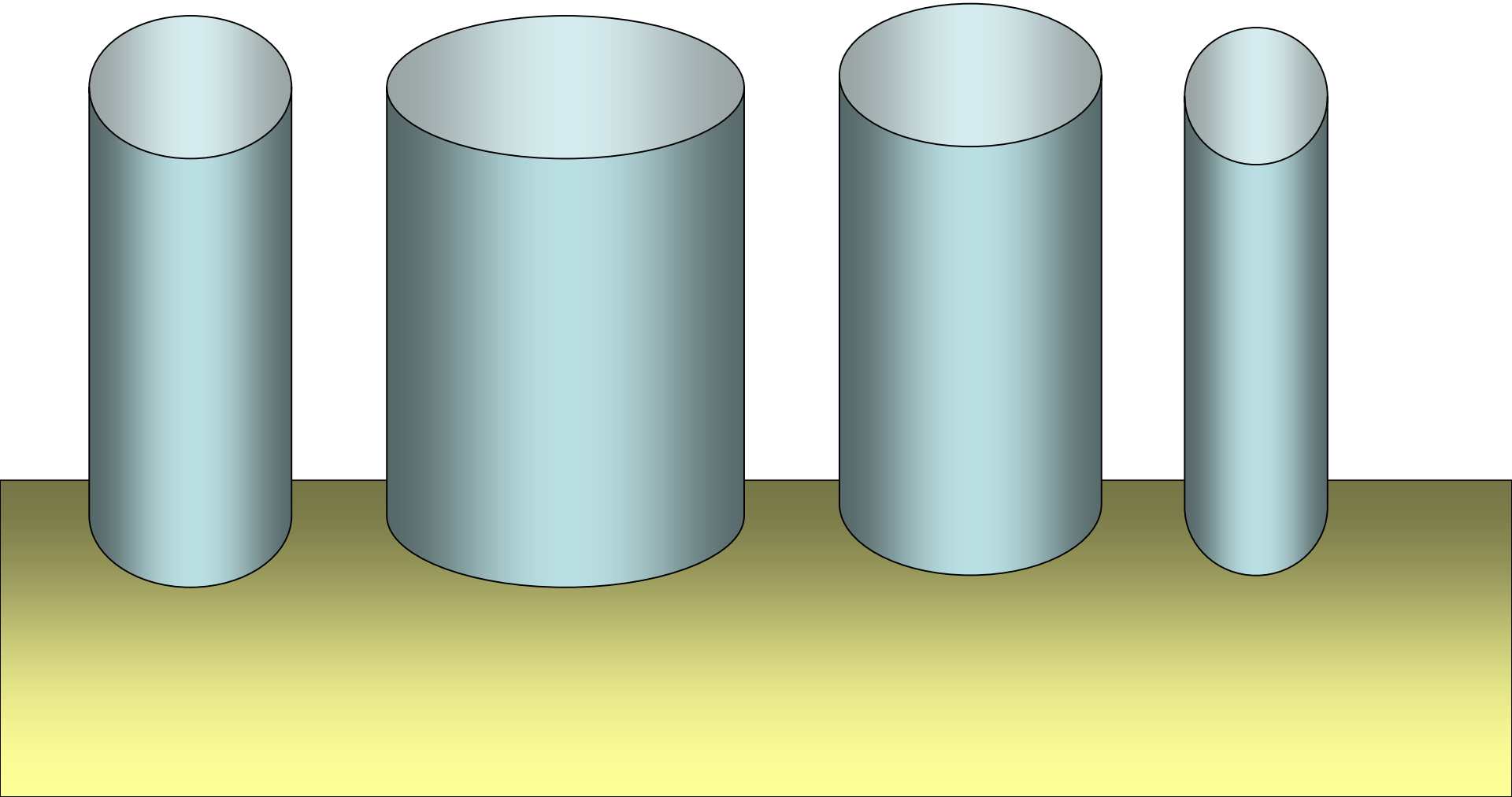

V KATERI POSODI BI BILO NAJVEČ TEKOČINE, ČE BI VSE POSODE NAPOLNILI S TEKOČINO DO VRHA?

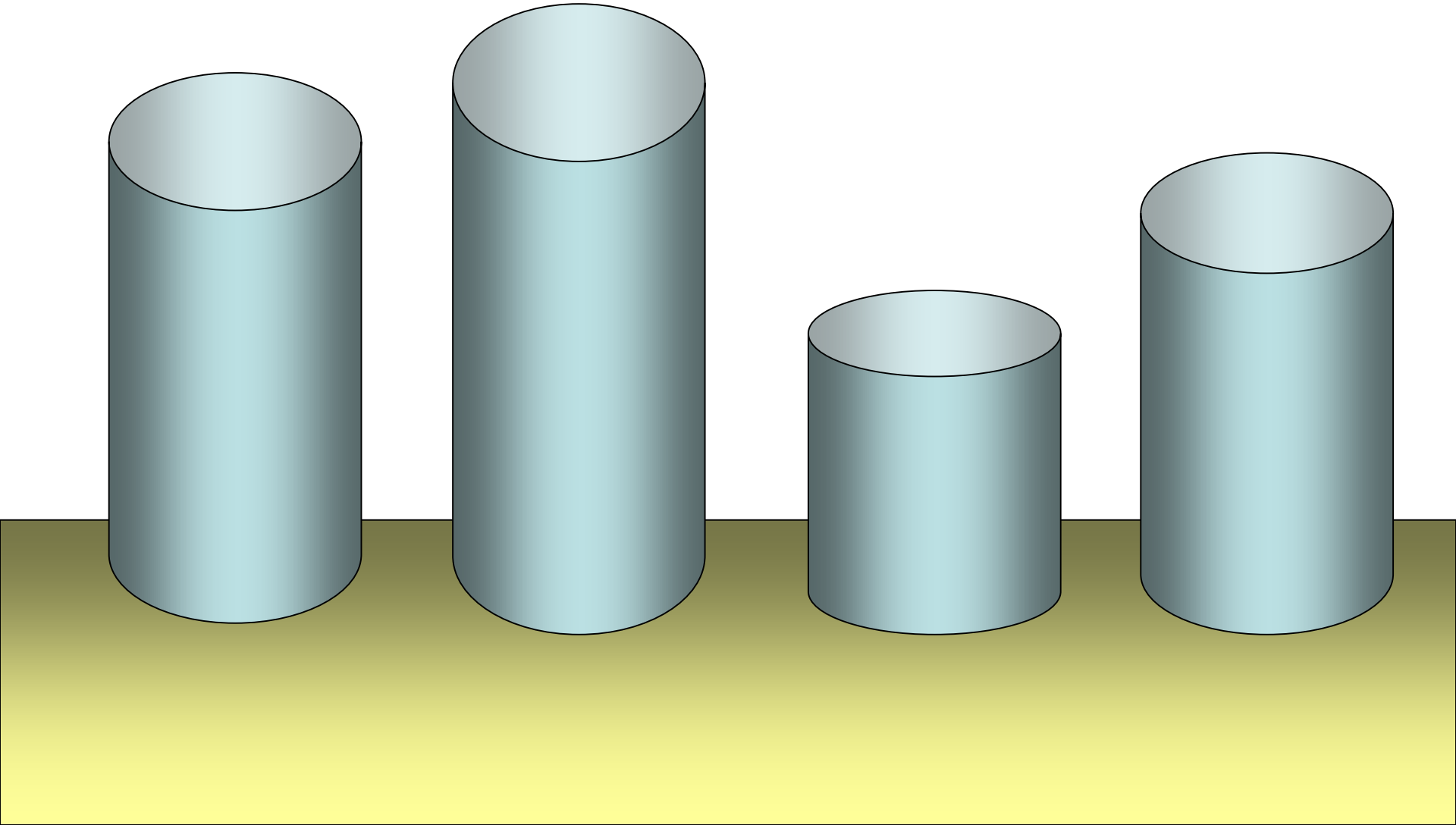

V KATERI POSODI BI BILO NAJVEČ TEKOČINE, ČE BI VSE POSODE NAPOLNILI S TEKOČINO DO VRHA?

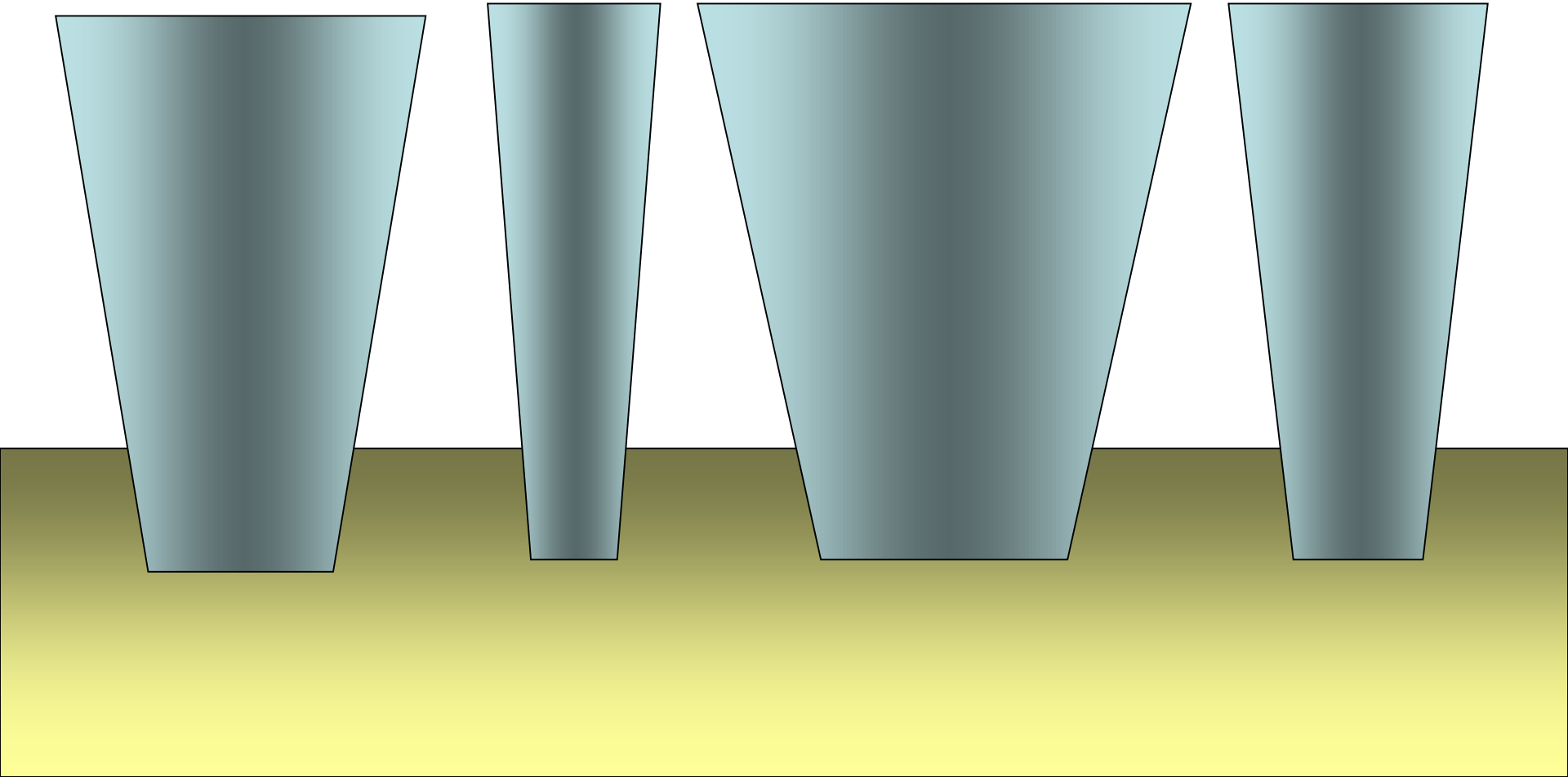

V KATERO VAZO BI NALILI NAJVEČ TEKOČINE, ČE BI VSE NAPOLNILI DO VRHA?

P O S O D E S O R A Z L I Č N E

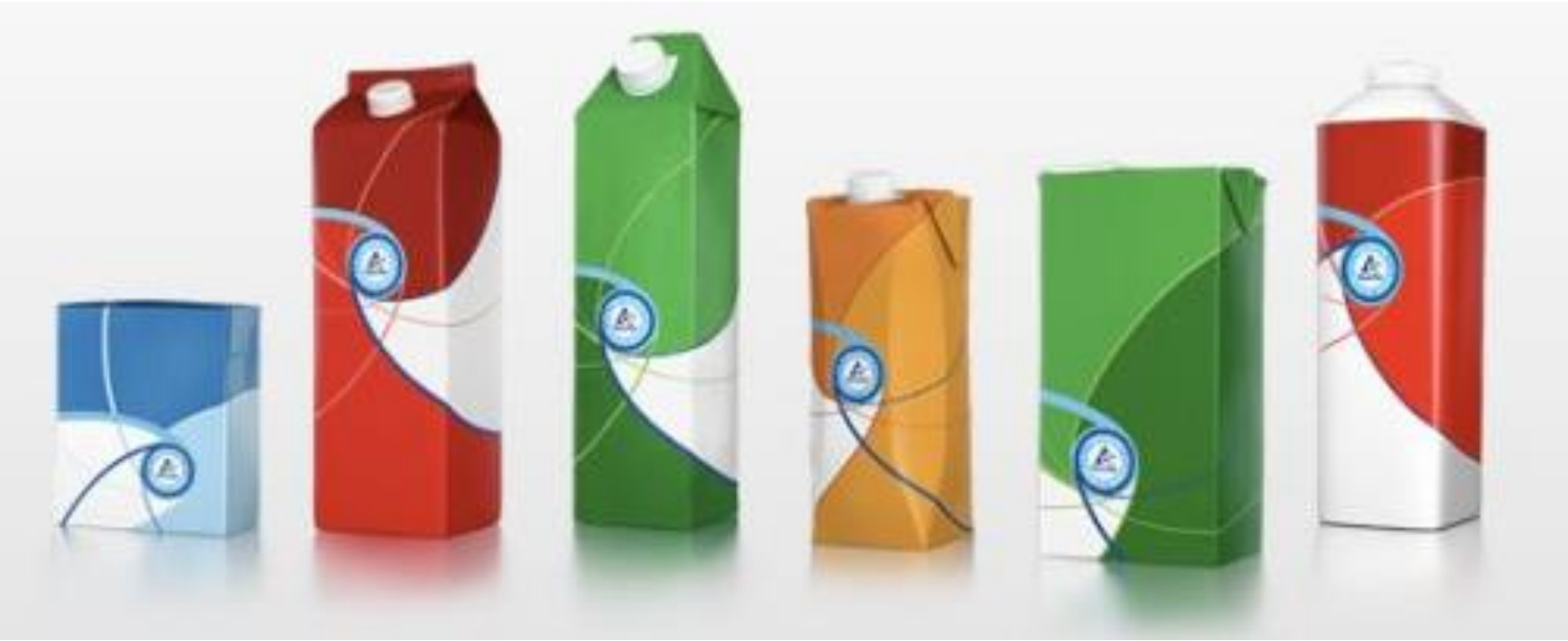

V KATERO OD NJIH BI VLILI NAJVEČ / NAJMANJ TEKOČINE?

VSAKA OD NJIH PONUJA DRUGAČEN PROSTOR TEKOČINI, KI JO VLIJEMO VANJO.

KOLIKO TEKOČINE JE V TEH STEKLENICAH?

1 l = 1 ℓ

BEREMO: 1 liter

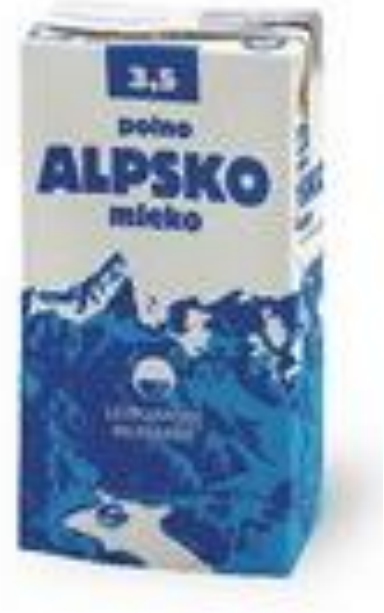

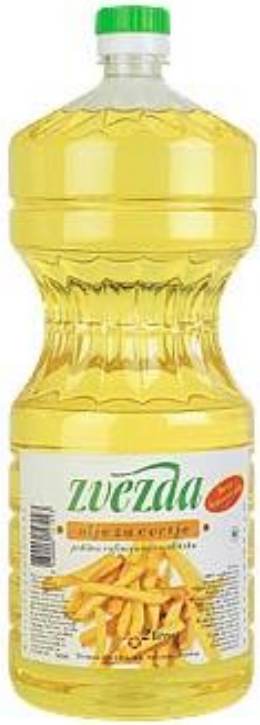

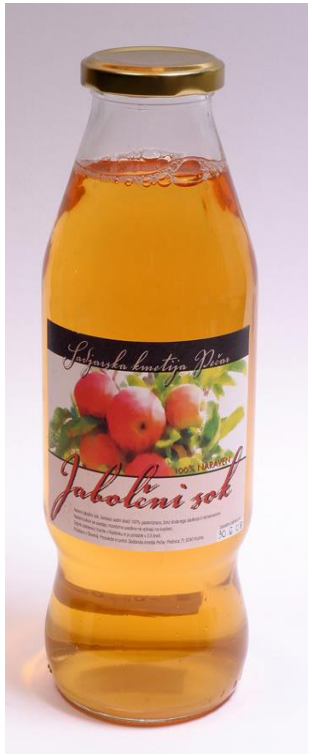

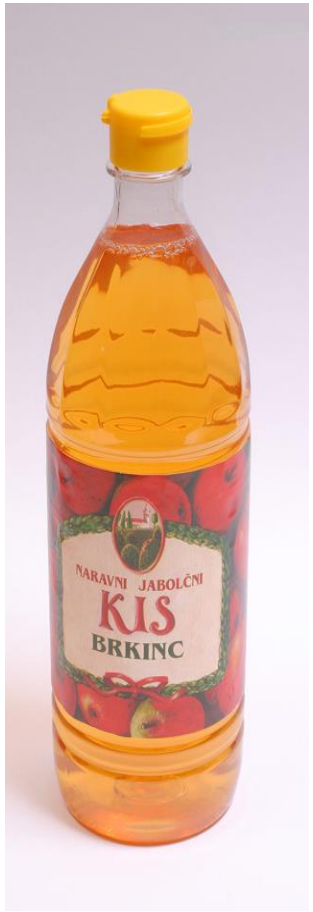

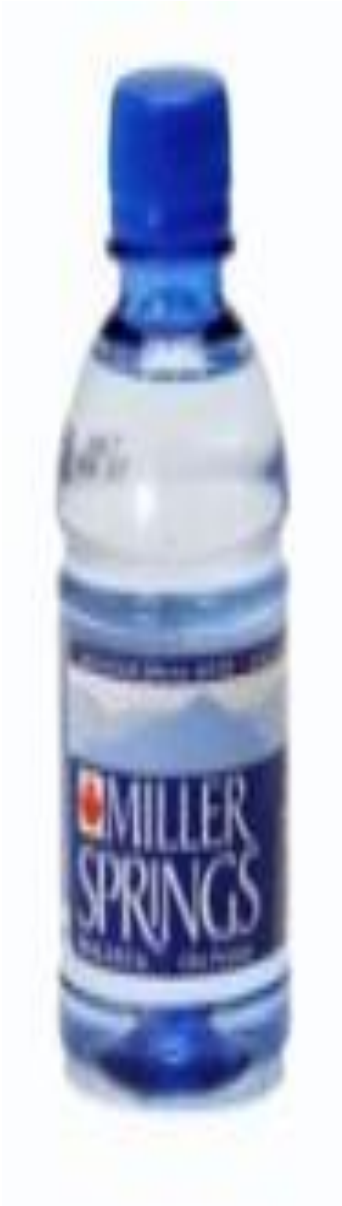

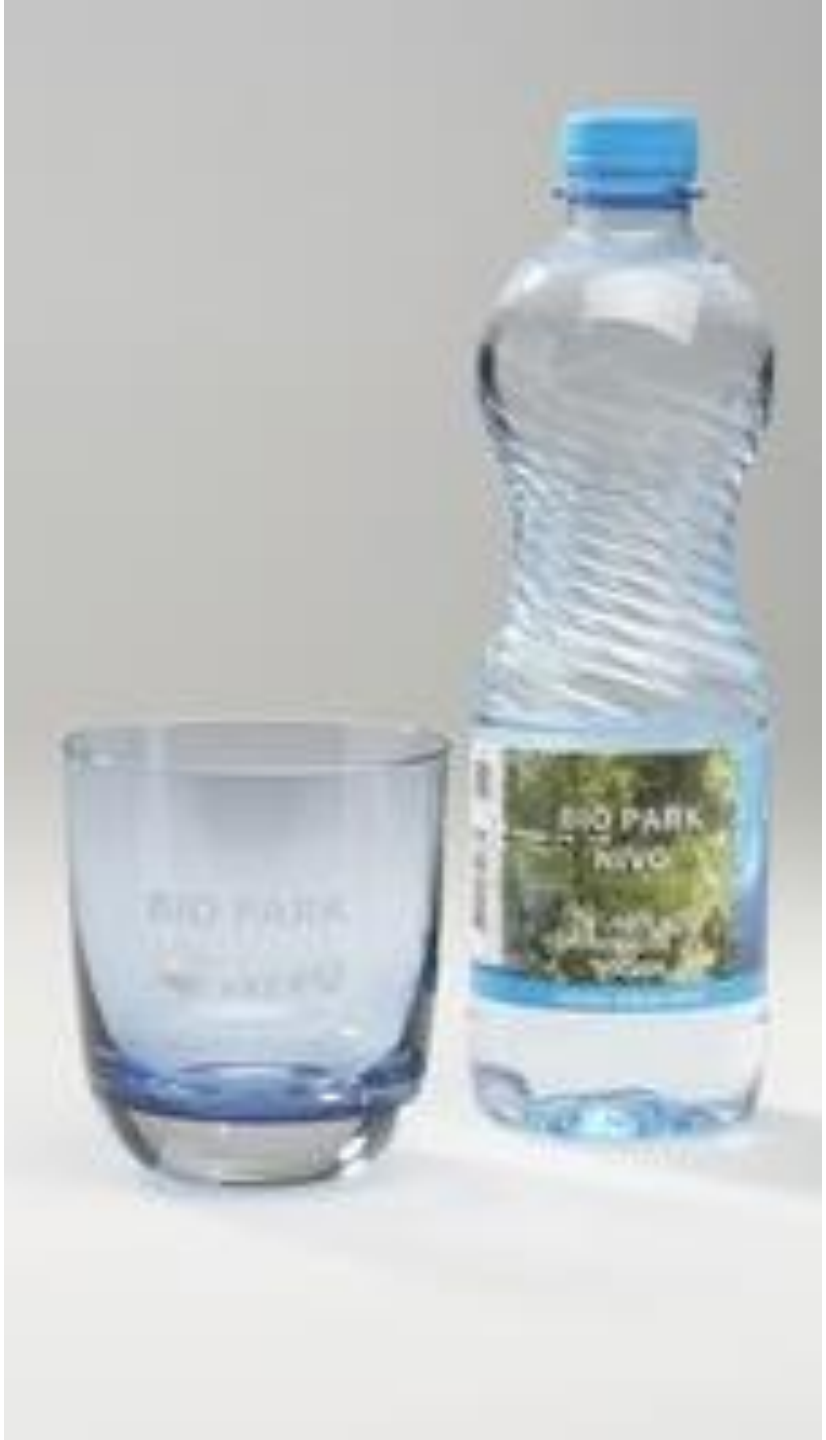

V KOZARCU

JE

(več / manj)

TEKOČINE

KOT V

STEKLENICI

V STEKLENICI

JE

(več / manj)

TEKOČINE

KOT V

STEKLENICI

Praktično delo

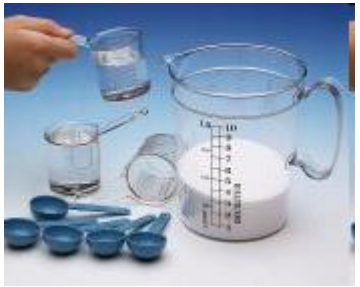

- Potrebujemo merilne posode.
- Poiščimo merilno posodo, ki drži 1 dl in merilno posodo, ki drži 1l.
- S prelivanjem ugotovimo, kolikokrat moramo tekočino iz posode, ki drži 1 dl preliti v posodo, ki drži 1 l.

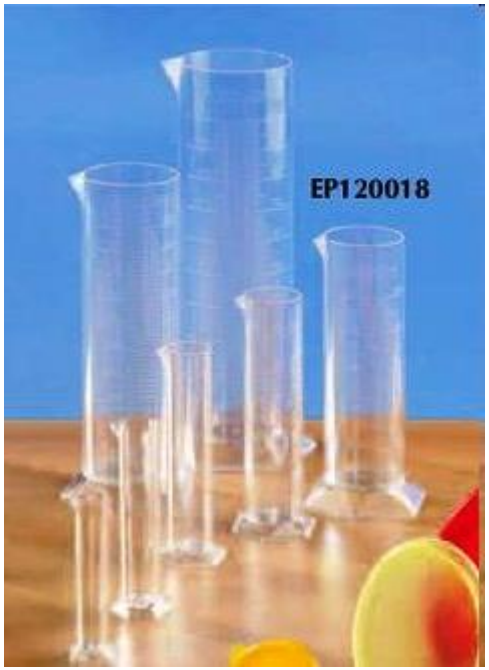

NAPOLNILI BOMO STEKLENICO,

KI DRŽI 1 l.

VANJO BOMO ZLIJALI PO **1 dl** TEKOČINE.

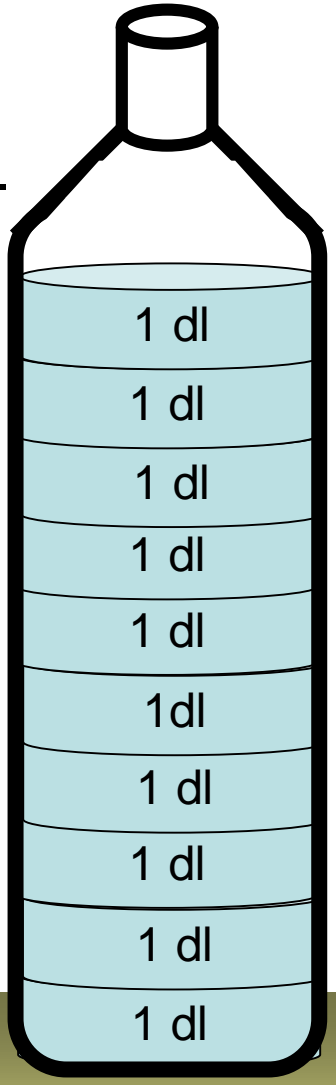

1 l=

10 dl

1 dl = *1 dl*

BEREMO: 1 deciliter

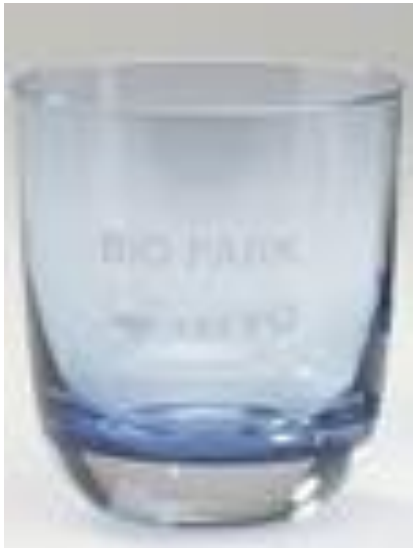

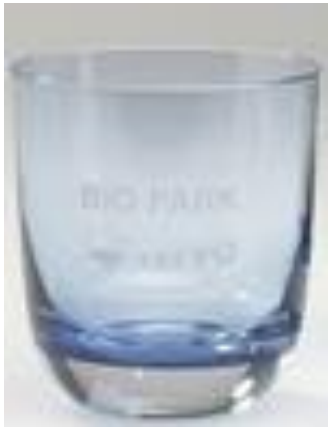

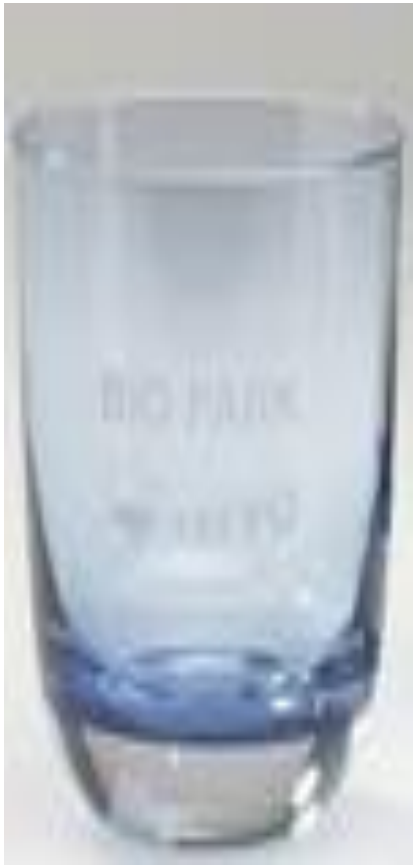

KOZARCI SO RAZLIČNI.

VANJE LAHKO NALIJEMO RAZLIČNE KOLIČINE TEKOČINE.

2 dl *1 dl* *3 dl*

V MAJHNIH KOZARCIH JE MANJ PROSTORA ZA TEKOČINO, KI JO LAHKO VLIJEMO VANJE.

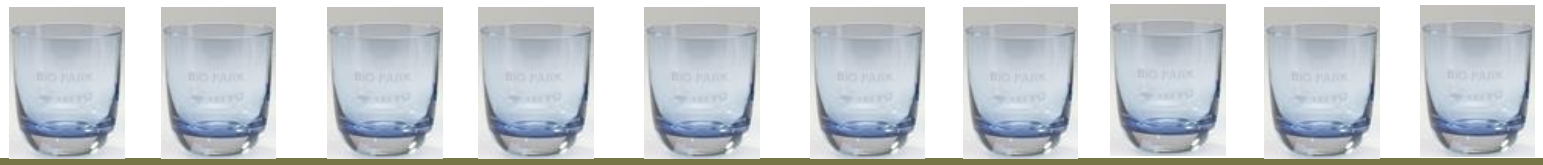

1dl + 1dl + 1dl + 1dl + 1dl + 1dl + 1dl + 1dl + 1dl + 1dl = 1 ℓ

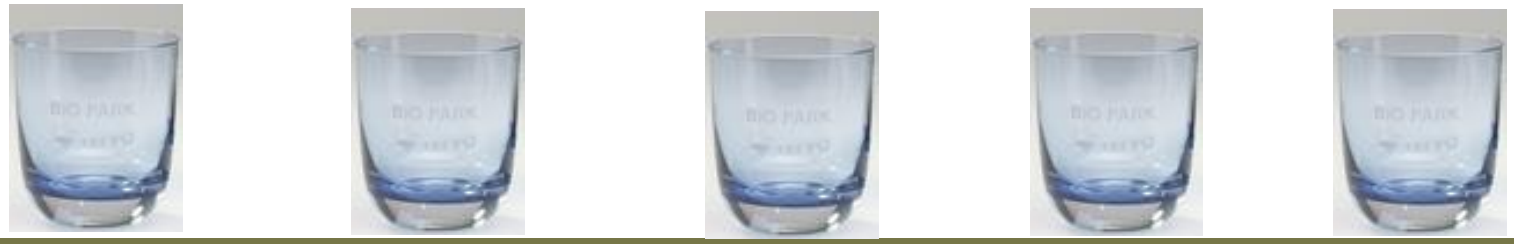

2 dl + 2 dl + 2 dl + 2 dl + 2 dl = 1 ℓ

Kaj pa, če imamo velike količine tekočine.

Kam jih natočilo?

Ali poznamo tudi večje merske enote?

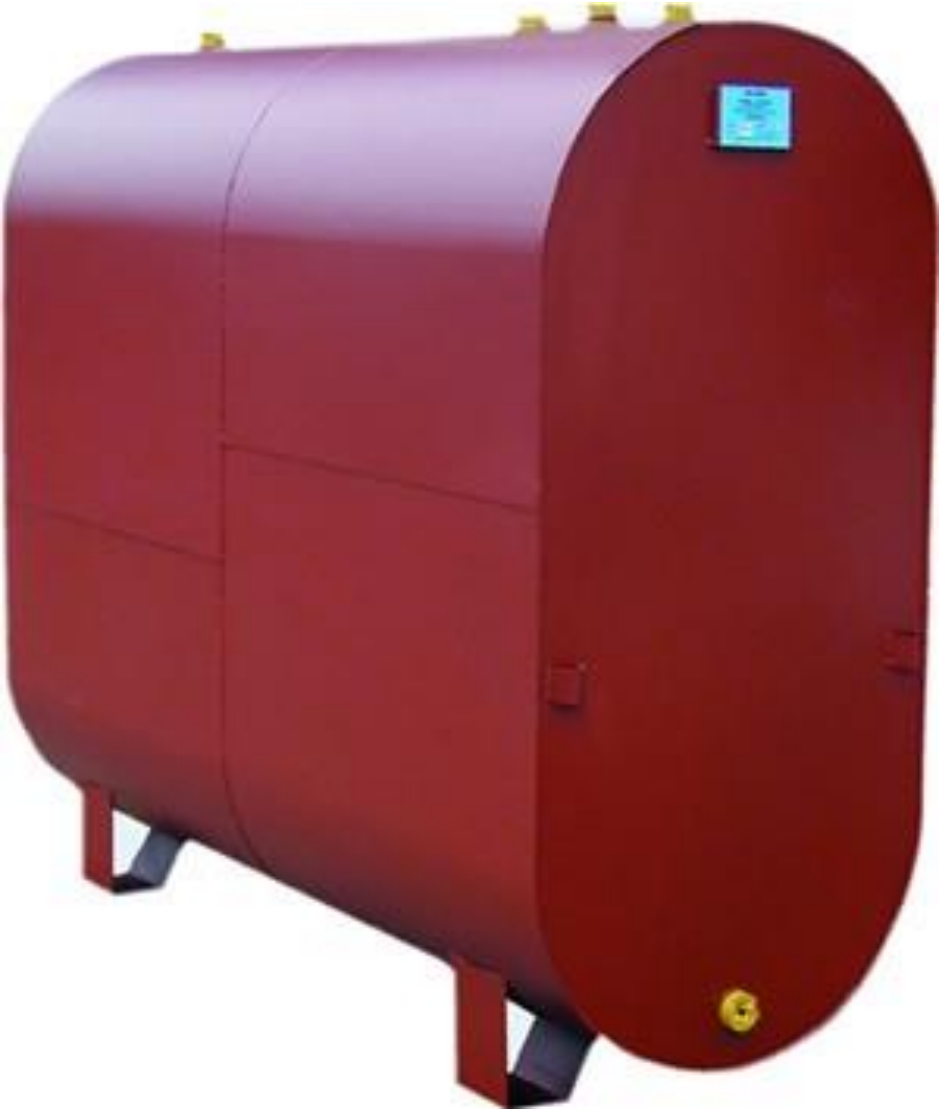

ZELO VELIKE POSODE ZA TEKOČINE

HEKTOLITER

hl = ℏℓ

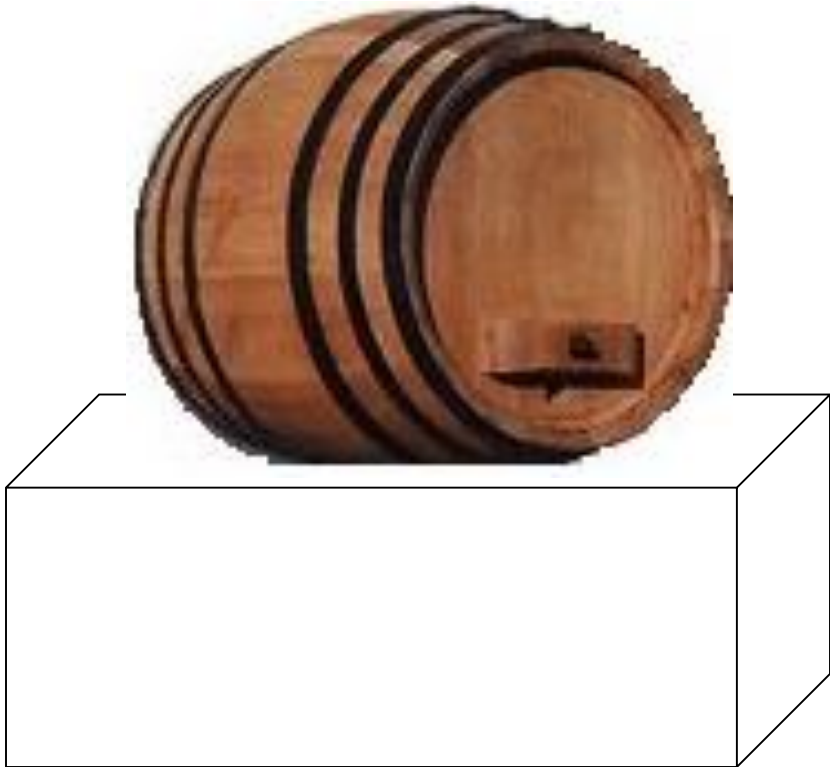

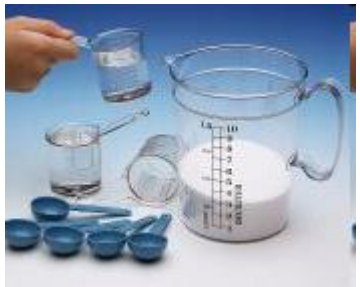

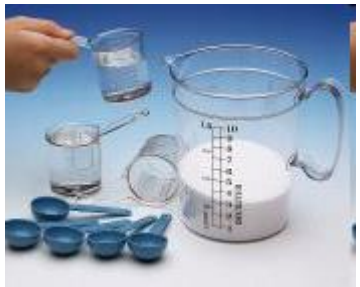

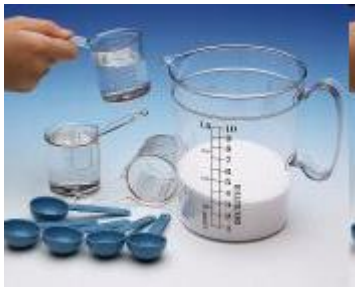

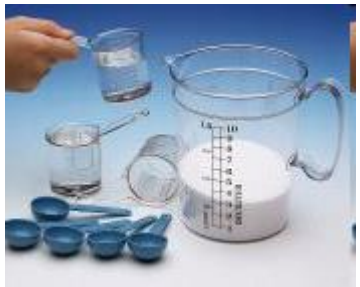

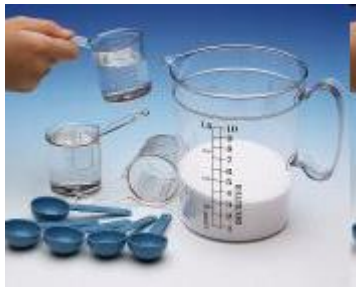

Velike posode držijo mnogo litrov, zato lahko količino tekočine izrazimo v hl.

PONOVIMO

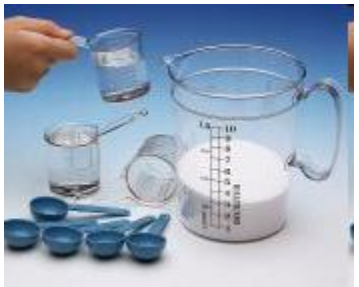
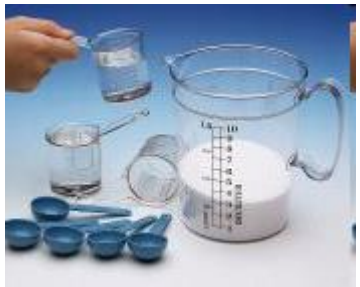

KAJ ŽE ZNAMO

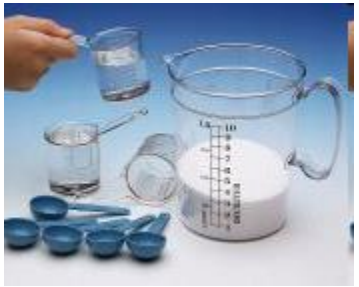
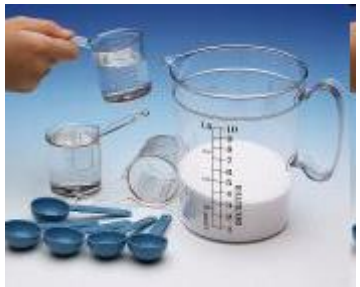
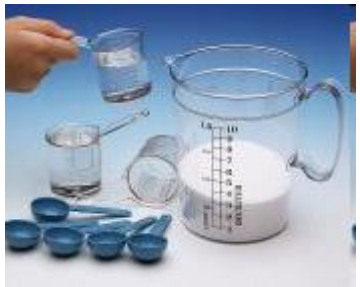
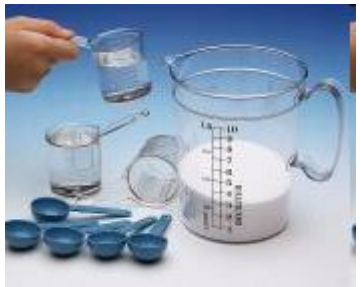
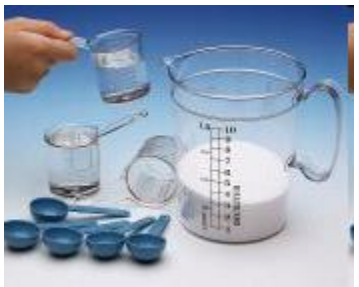

STEKLENICA

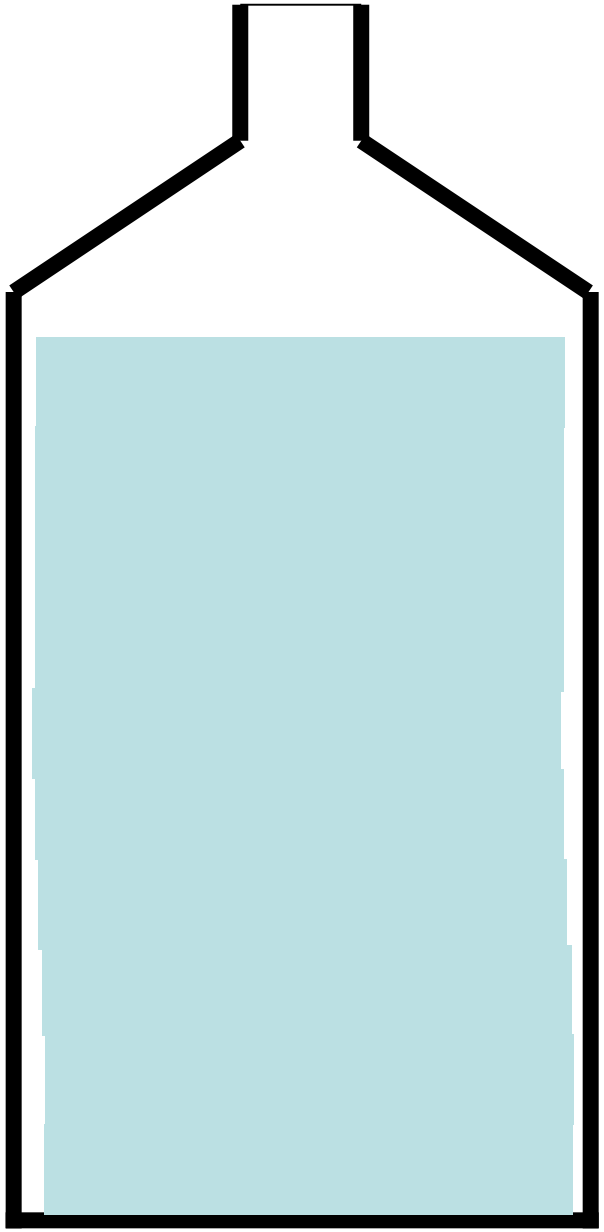

1 dl
1 dl
1 dl
1 dl
1 dl
1 dl
1 dl
1 dl
1 dl
1 dl

$\Rightarrow$ 1 ℓ

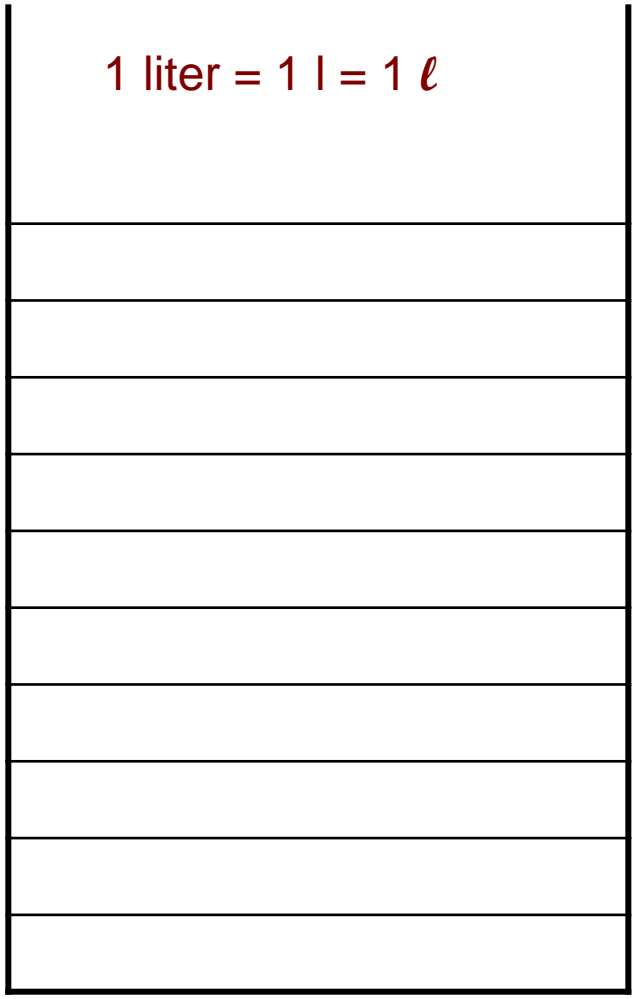

1 deciliter = 1 dl = 1 dℓ

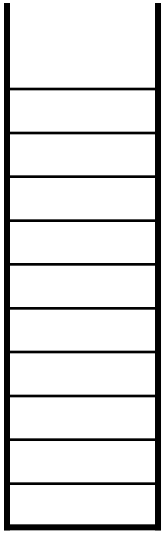

hektoliter liter deciliter

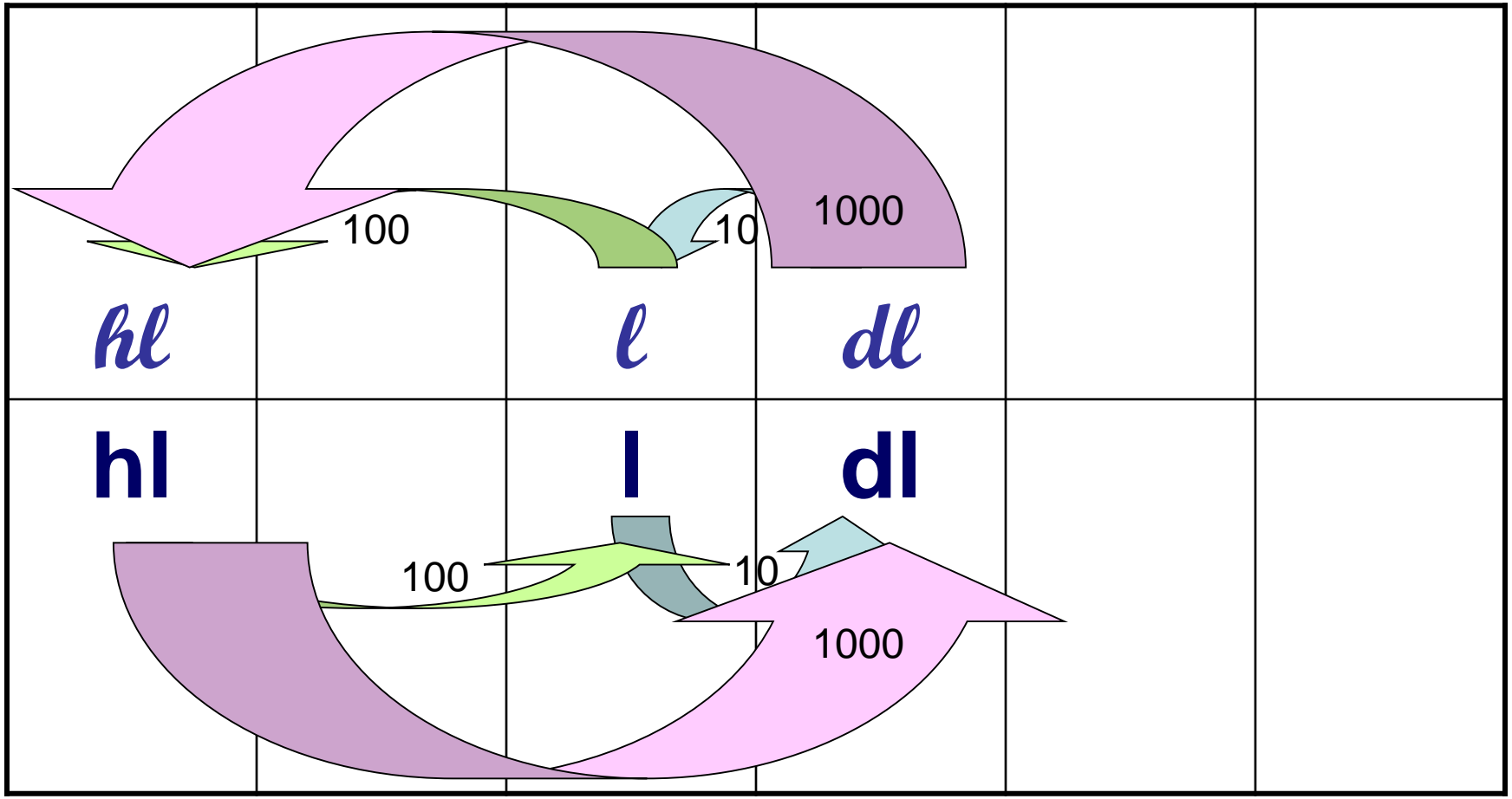

PONOVIMO

$h\ell$		ℓ	$d\ell$		
hl		**l**	**dl**		

KOLIKO dl TEKOČINE JE V POSODAH, KI DRŽIJO 1l?

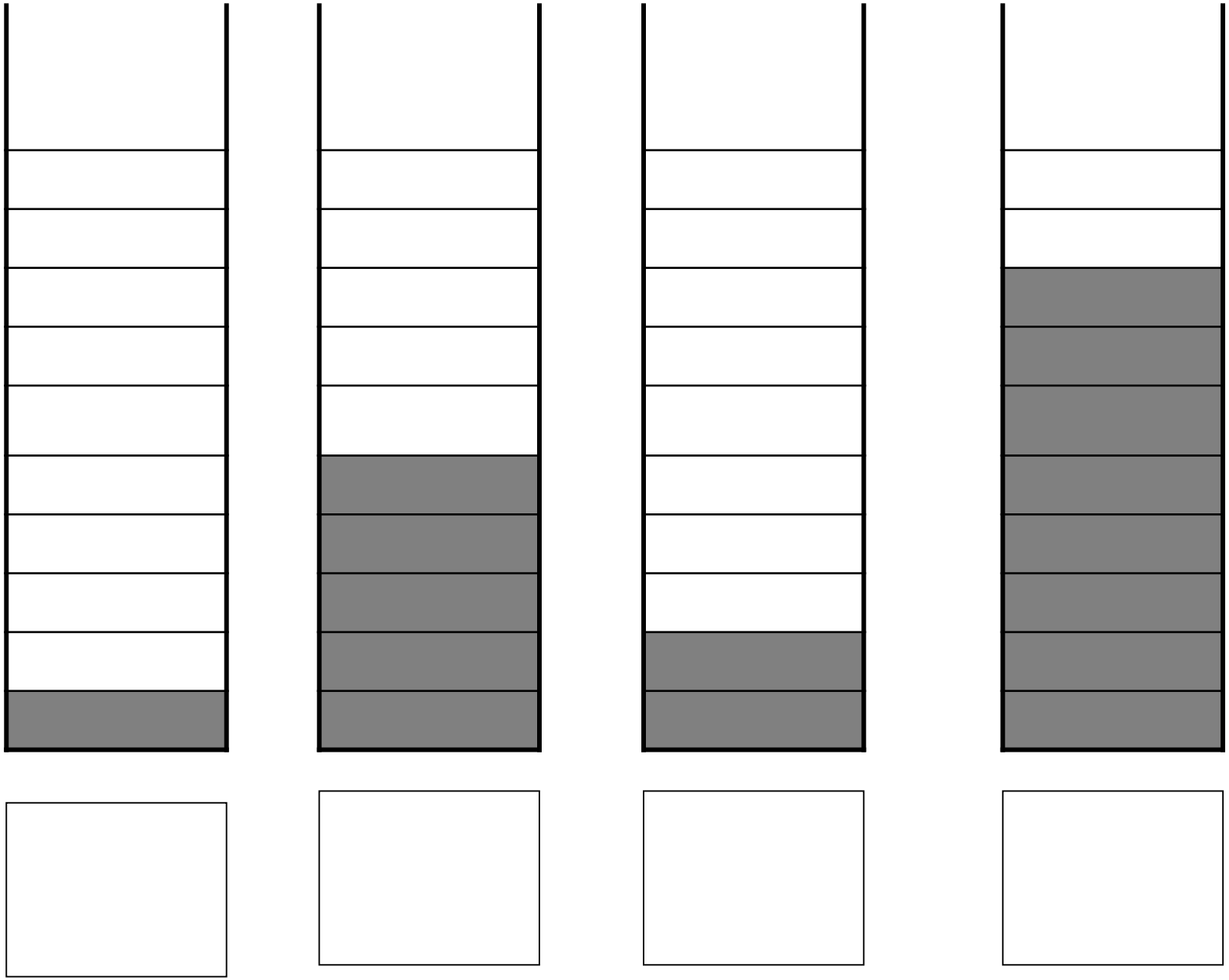

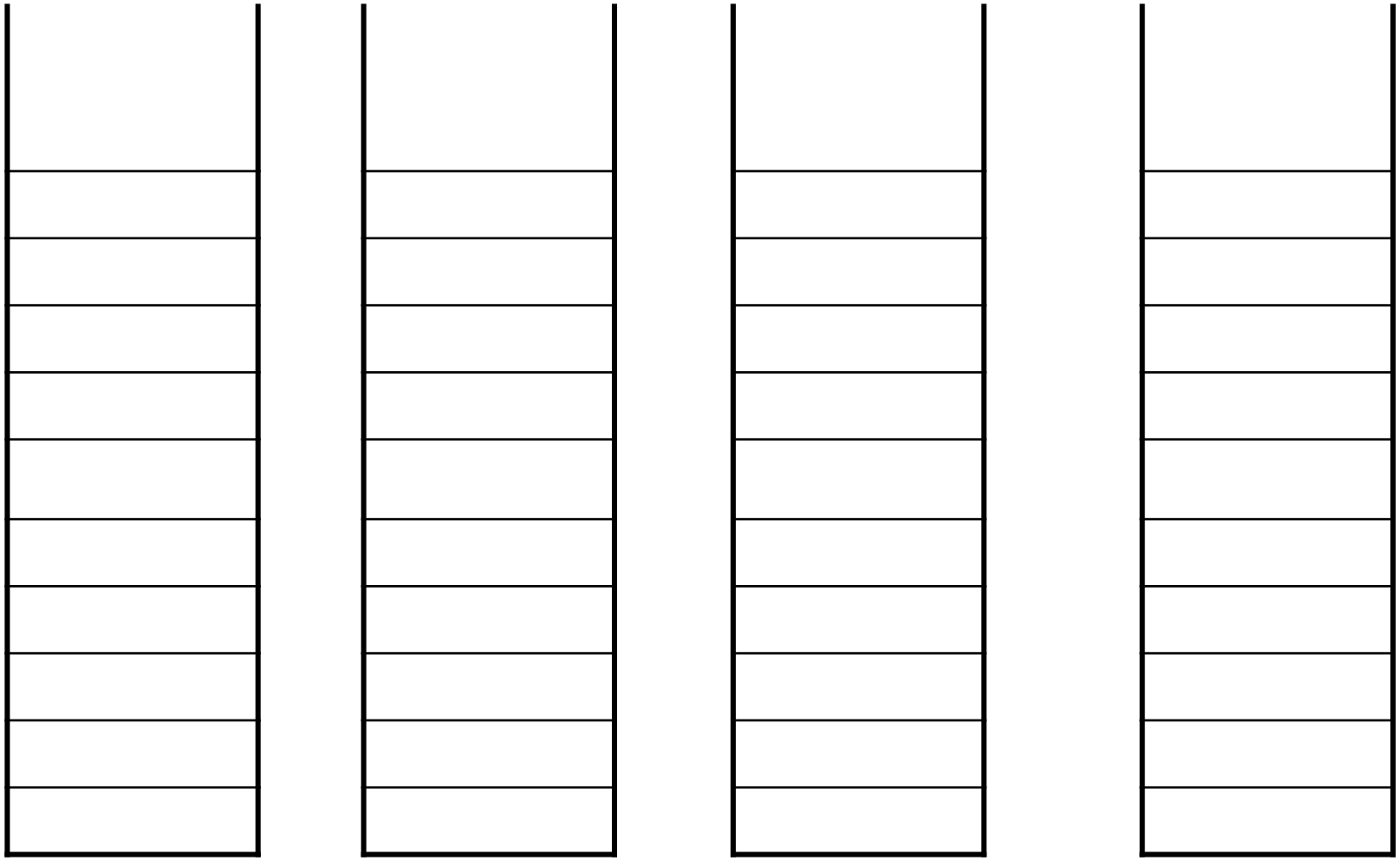

Do kod bi napolnili litrsko posodo, da bi bila v njej zahtevana količina tekočine?

6 dl

3 dl

7 dl

4 dl

Do kod bi napolnili litrsko posodo, da bi bila v njej zahtevana količina tekočine?

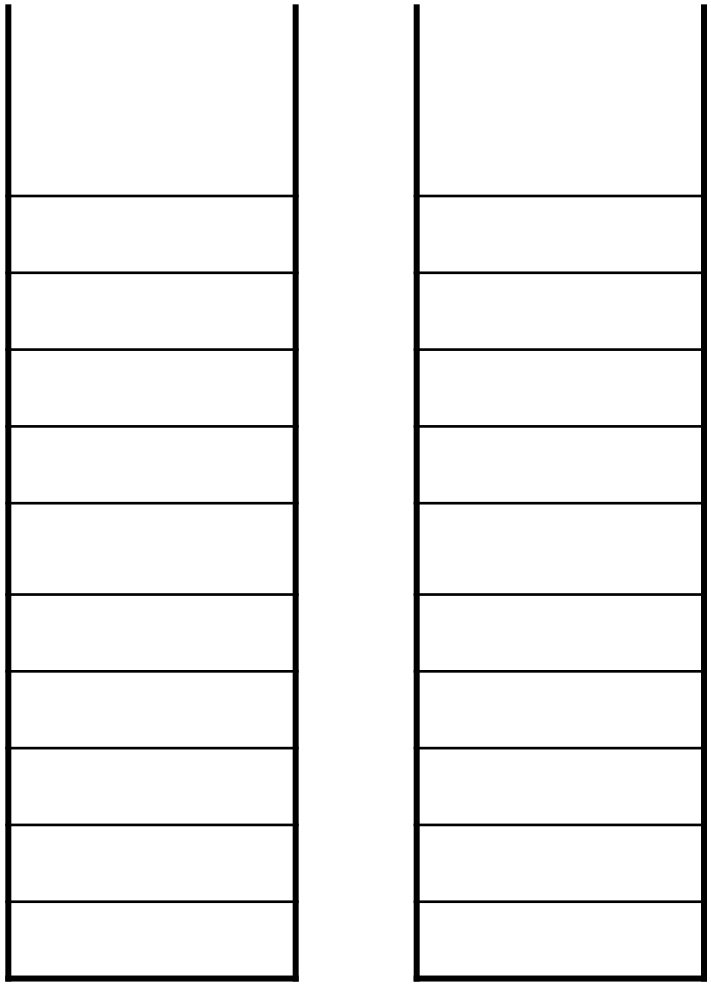

$\frac{1}{5\,\ell}$ = ____ $d\ell$

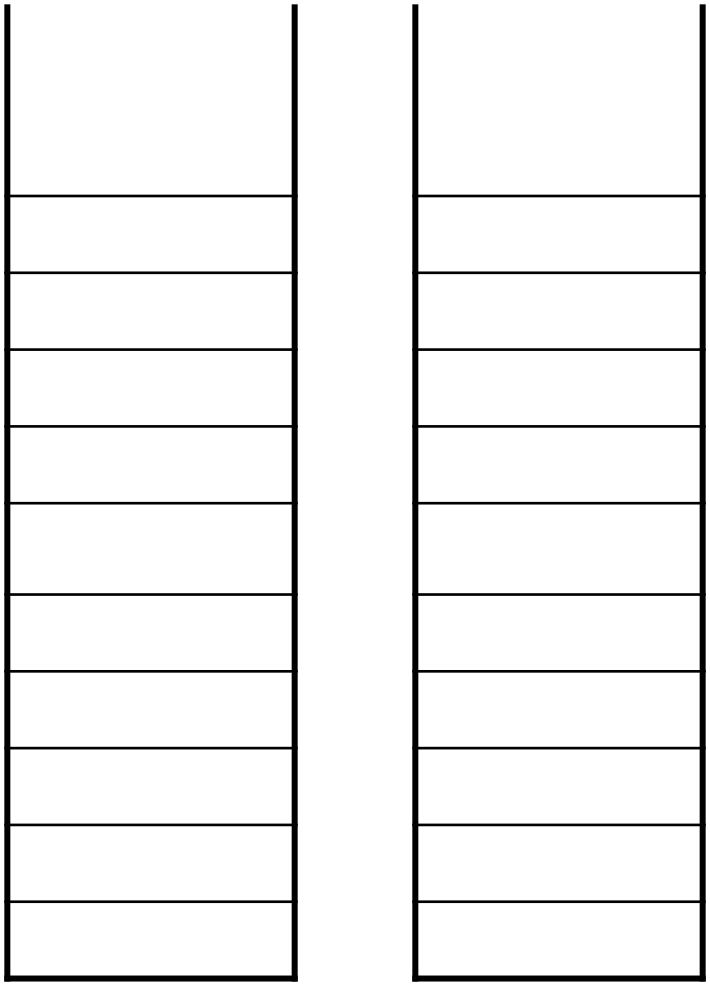

___ $d\ell$ = $\frac{1}{2\,\ell}$

Do kod bi napolnili litrsko posodo, da bi bila v njej zahtevana količina tekočine?

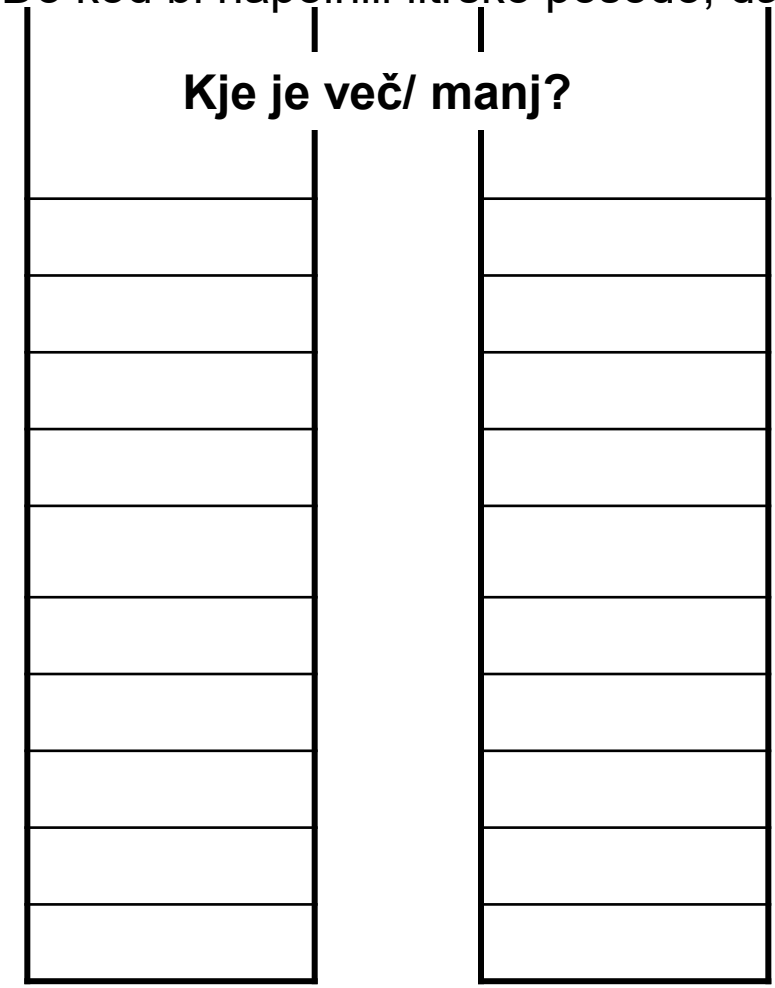

Kje je več/ manj?

$\frac{1}{2}\ \ell$		$\frac{5}{10}\ \ell$

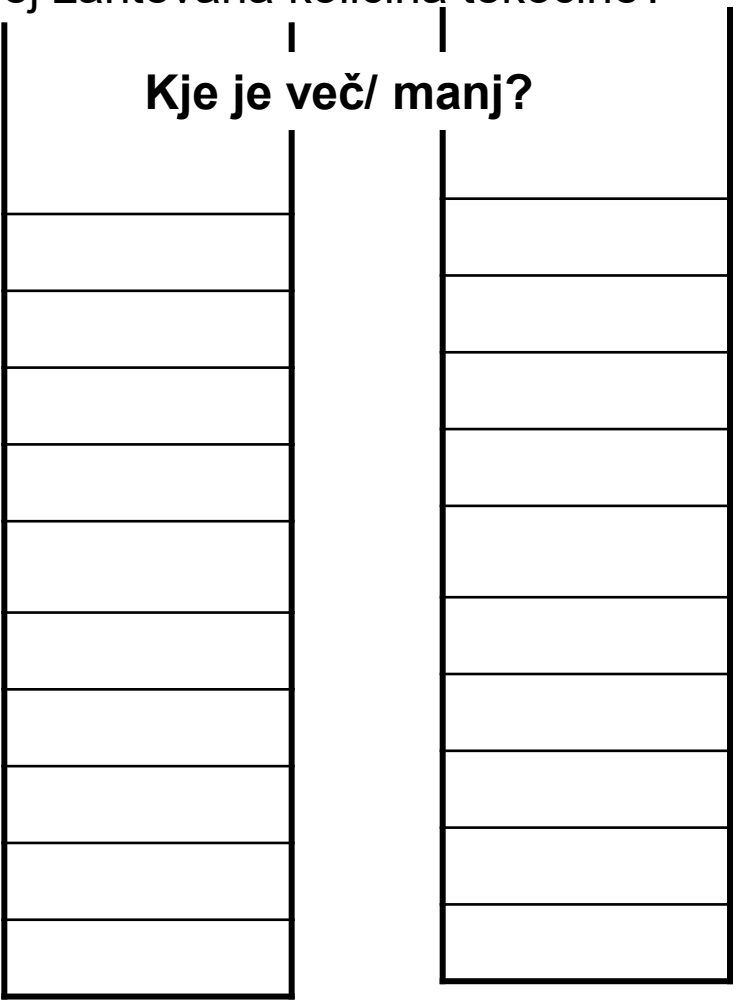

Kje je več/ manj?

$\frac{1}{10}\ \ell$		$\frac{1}{5}\ \ell$